MASSE	Séquence 2	Séance 1
CE1	S'ENTRAÎNER	

	Sachant qu'une barre de chocolat pèse 25 g et qu'elle est composée de cinq carrés, combien pèse chaque carré ?
	Recherche / calcul
	.....

	J'achète quatre barquettes de fraises de 250 g chacune. Quelle est la masse totale de fraises achetées ?
	Recherche / calcul
	.....

	Maman a prévu du fromage blanc pour le dessert. Le pot pèse un kilogramme et nous sommes cinq à table. Maman partage en cinq parts égales. Quelle masse de fromage blanc aura chacun ?
	Recherche / calcul
	.....